Ćwiczenie 1.
Jest ruch białych. Czy białe mogą wykonać jakiś ruch, czy na szachownicy jest pat?

1

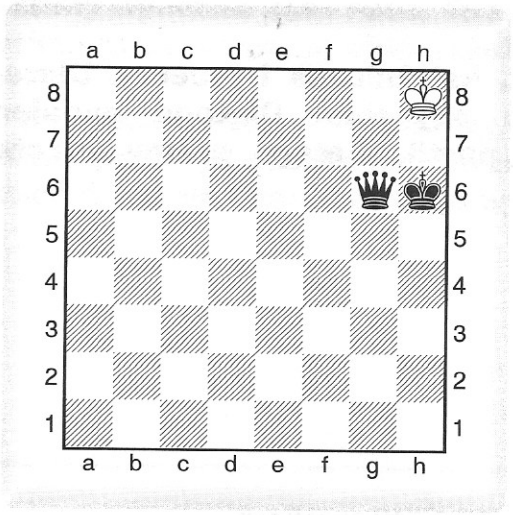

2

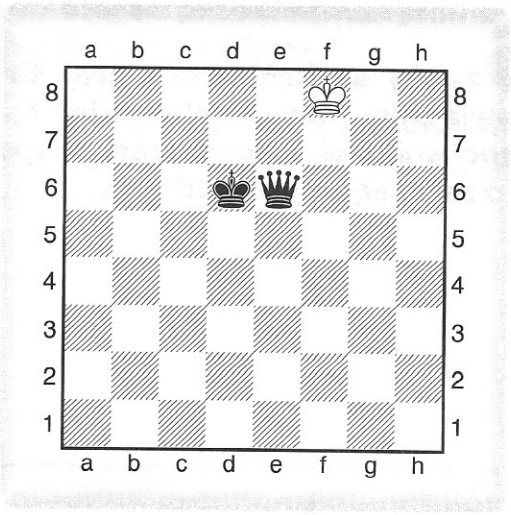

3

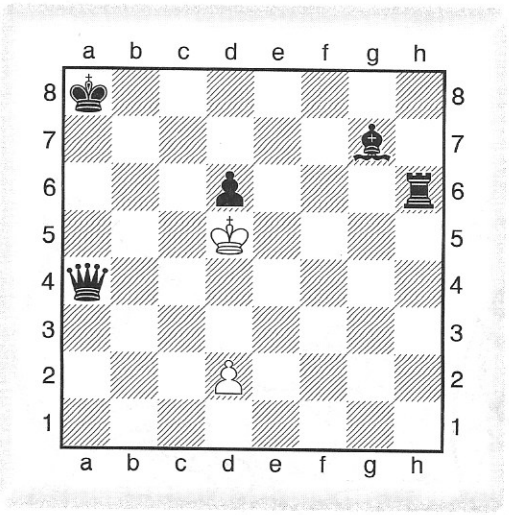

4

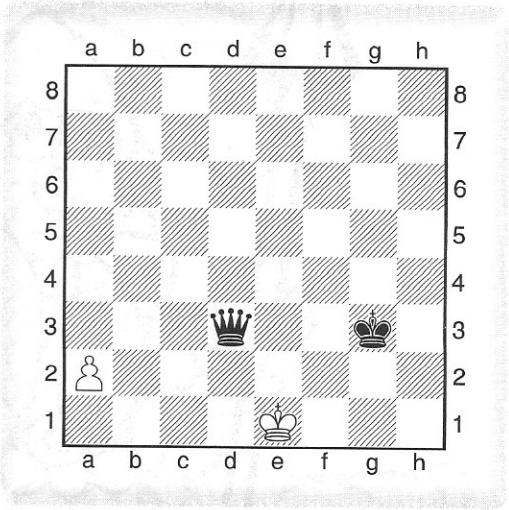

5

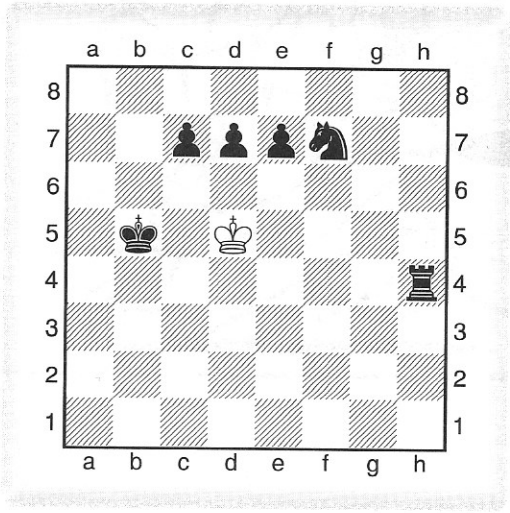

6

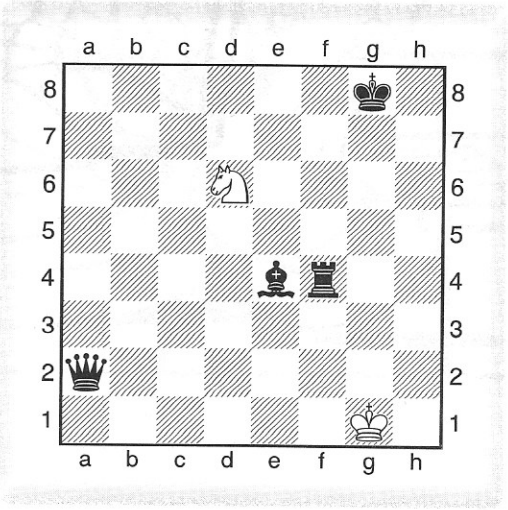