Ćwiczenie 2.

Jest ruch czarnych. Jak mogą one dać mata białemu królowi? Zaznacz to posunięcie strzałką. Pamiętaj, masz tylko jeden ruch do wykorzystania!

1

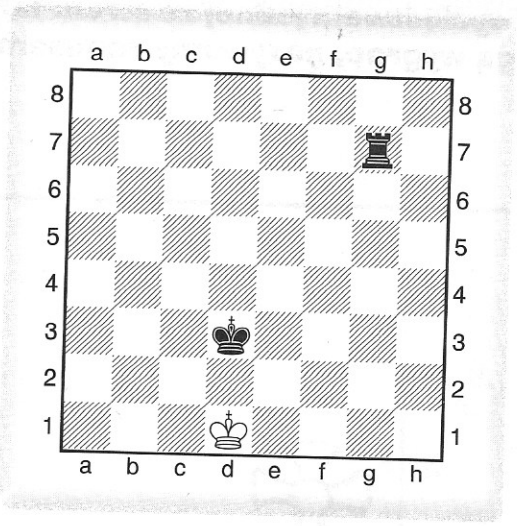

2

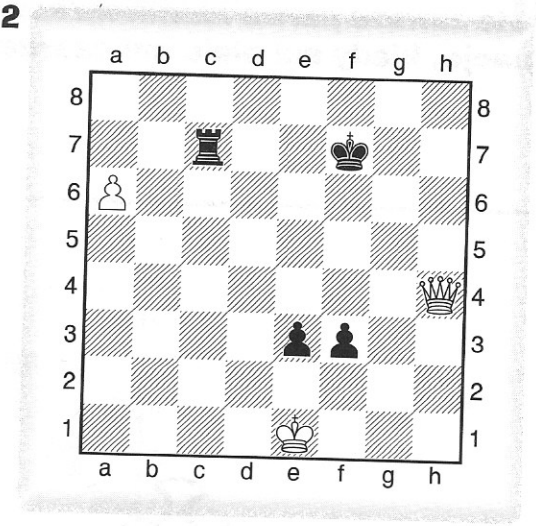

3

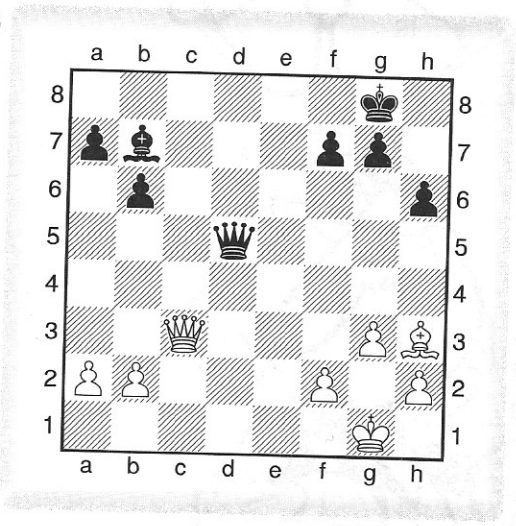

4

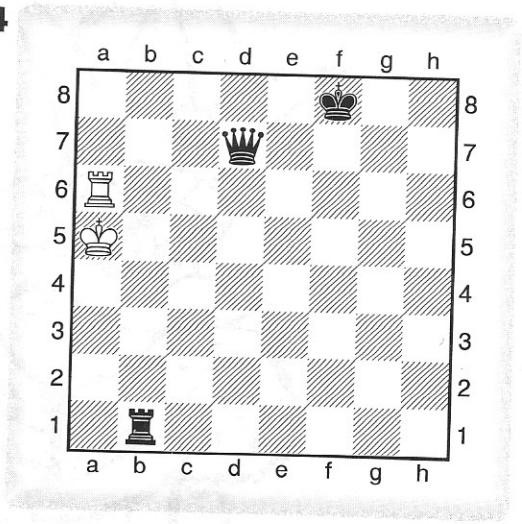

5

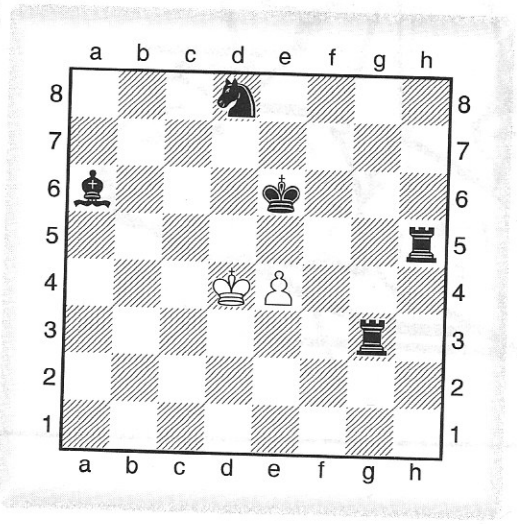

6

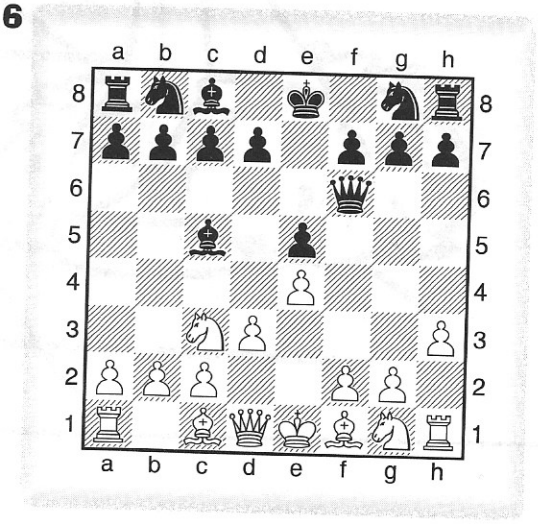